三角形と四角形３

月　　日　　名前　　点

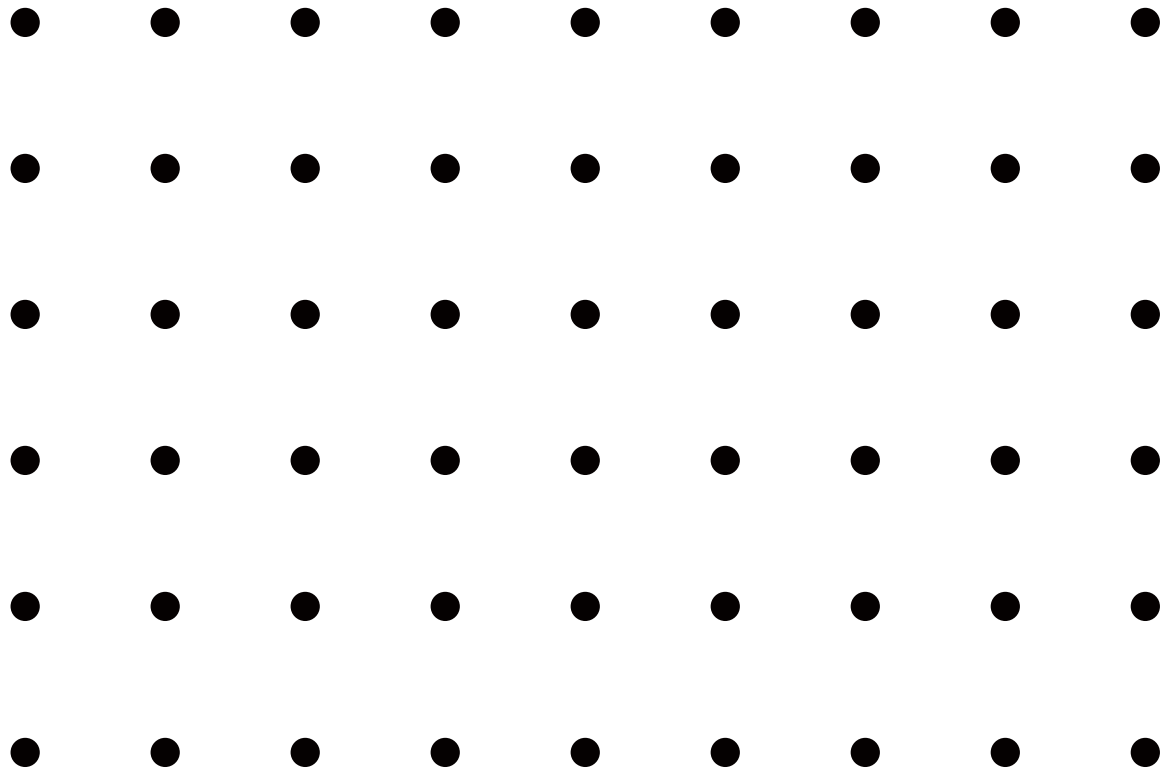

1　●　と　●　をつないで、三角形と四角形をかきましょう。

2　つぎの　形を　点線で　切ると、　どんな　形が　できますか。

①

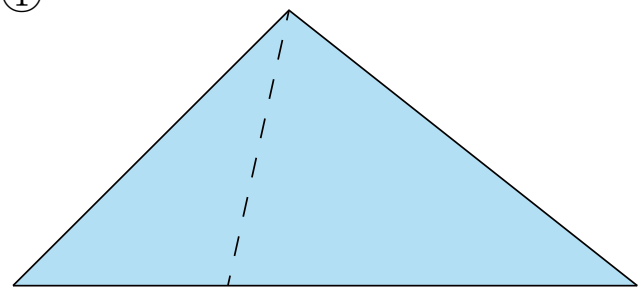

（　　）と（　　）

②

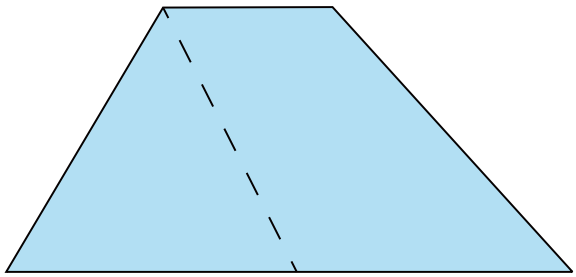

（　　）と（　　）

低学年の学習プリント
http://drill.es70.com/

こたえ

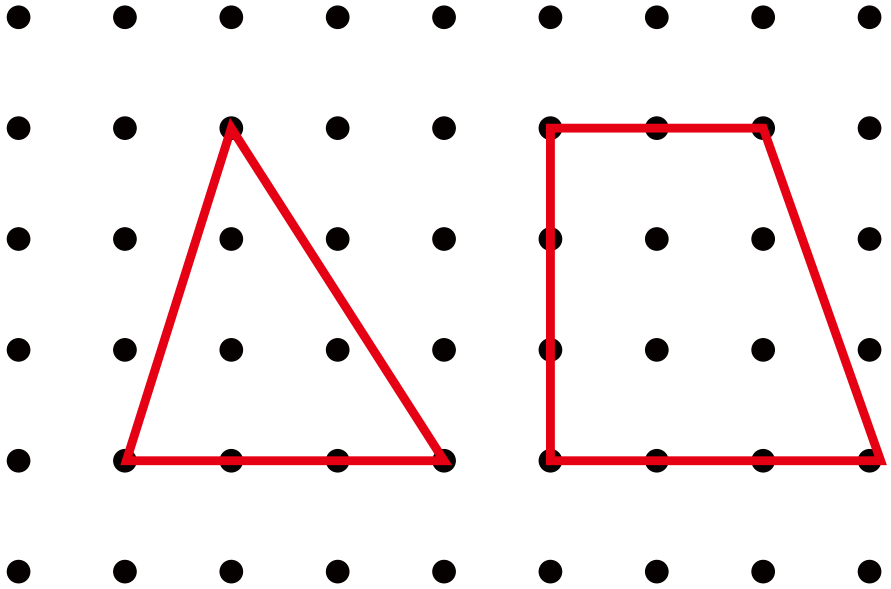

1　（　れい　）

2

①　（　三角形　）　と　（　三角形　）

②　（　三角形　）　と　（　四角形　）

低学年の学習プリント
http://drill.es70.com/