ひょうと　グラフ１

NO　2

月　　日　　名前　　点

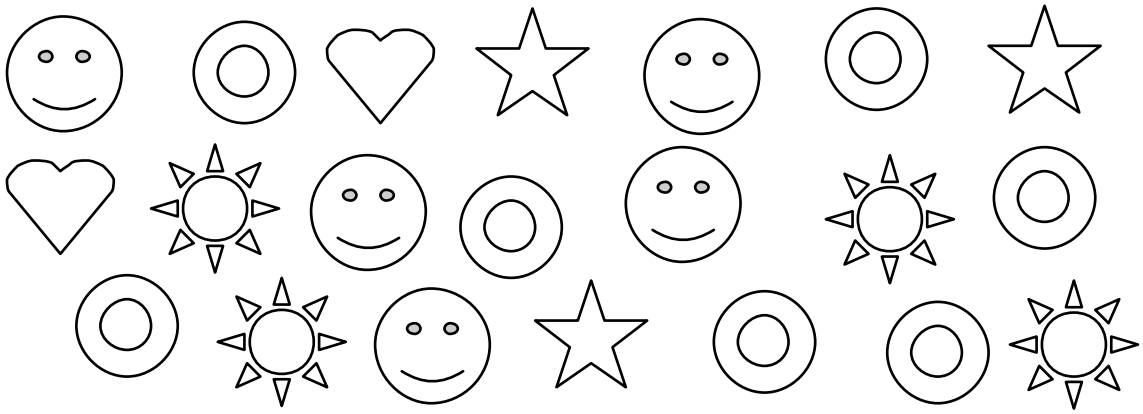

◆　かたちの　かずを　しらべましょう。

①　かたちの　かずを　ひょうに　かきましょう。

かたち	♡	☀	◎	☺	☆
かず					

②　かたちの　かずを　○を使って　グラフに　あらわしましょう。

♡	☀	◎	☺	☆

低学年の学習プリント
http://drill.es70.com/

こたえ

①

かたち	♡	☀	◎	☺	☆
かず	2	4	6	5	3

②

		○		
		○	○	
	○	○	○	
	○	○	○	○
○	○	○	○	○
○	○	○	○	○
♡	☀	◎	☺	☆

低学年の学習プリント
http://drill.es70.com/