形づくり２

月　　日　　名前　　点

1 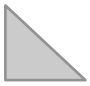 を４枚つかって、つぎの形を作りました。

どのようにならべてありますか。 直線をかきましょう。

①

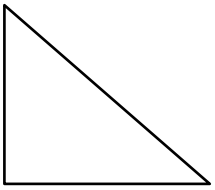

②

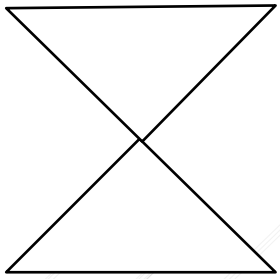

③

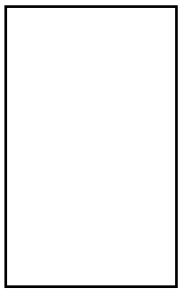

④

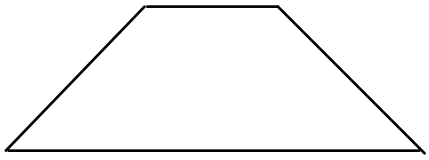

2 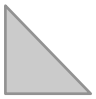 を４枚つかって、いろいろな形を作りましょう。

低学年の学習プリント
http://drill.es70.com/

答え

1

①

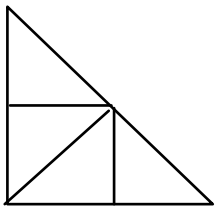

②

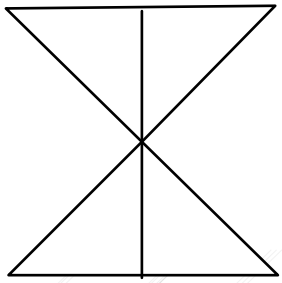

③

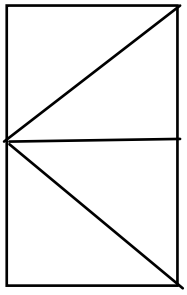

④

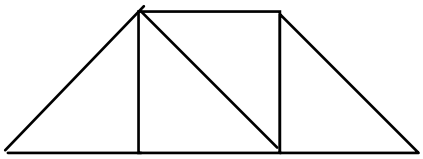

低学年の学習プリント
http://drill.es70.com/