形づくり　１

月　　日　　名前　　点

1　 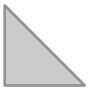 をつかって、つぎの形を作りました。

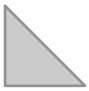 を何まい使っていますか。

①

□ まい

②

□ まい

③

□ まい

④

□ まい

⑤

□ まい

⑥

□ まい

低学年の学習プリント
http://drill.es70.com/

答え

①

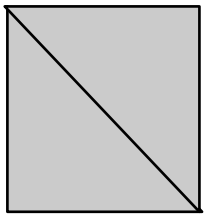

２まい

②

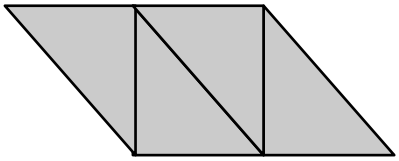

４まい

③

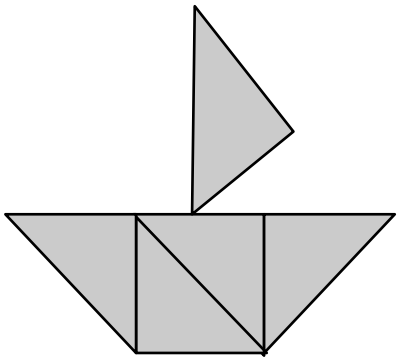

５まい

④

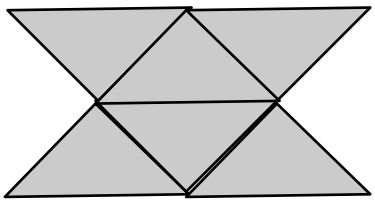

６まい

⑤

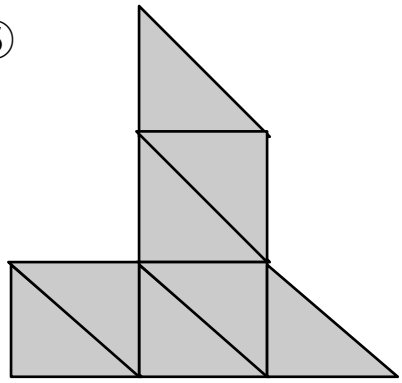

８まい

⑥

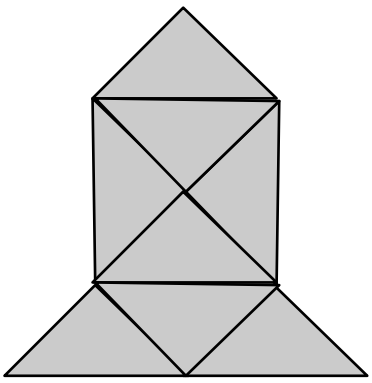

８まい

低学年の学習プリント
http://drill.es70.com/